Géométrie dans l'espace

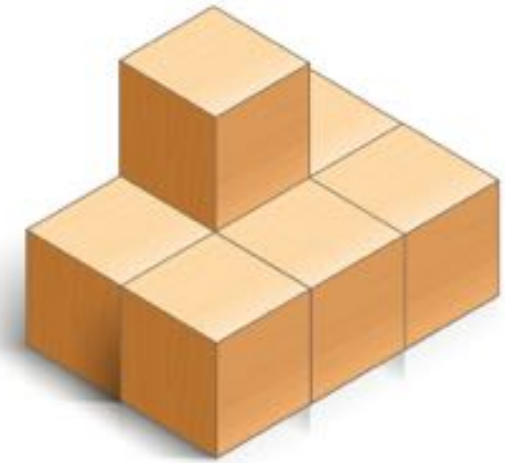

Combien y a-t-il de cubes dans cet assemblage ?

1

Géométrie dans l'espace

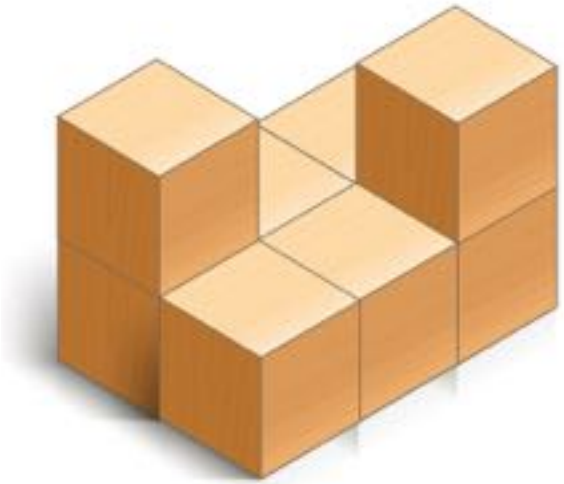

Combien y a-t-il de cubes dans cet assemblage ?

2

téléchargé gratuitement sur
melimelune.com

Géométrie dans l'espace

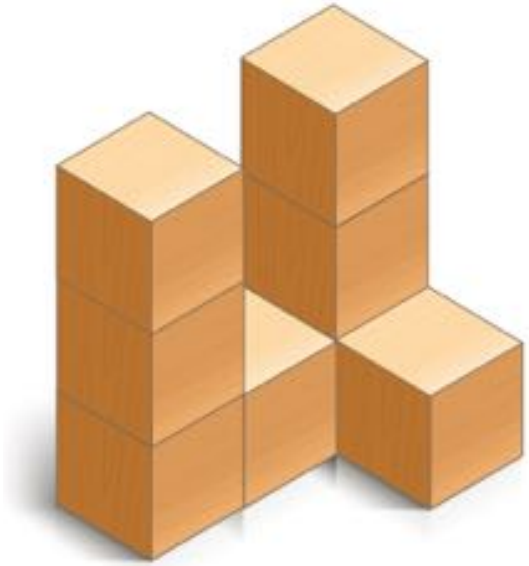

Combien y a-t-il de cubes dans cet assemblage ?

3

Géométrie dans l'espace

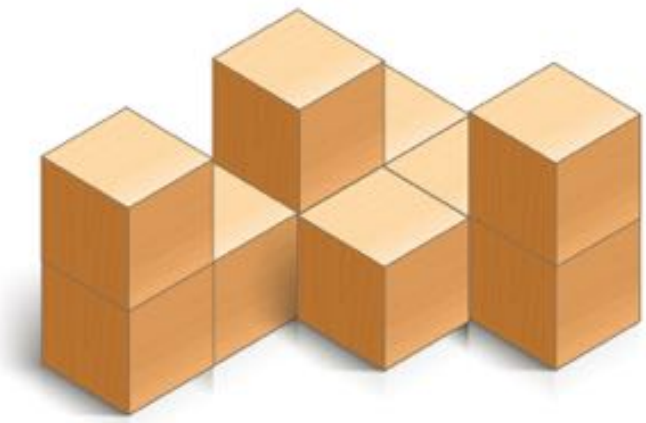

Combien y a-t-il de cubes dans cet assemblage ?

4

téléchargé gratuitement sur
melimelune.com

Géométrie dans l'espace

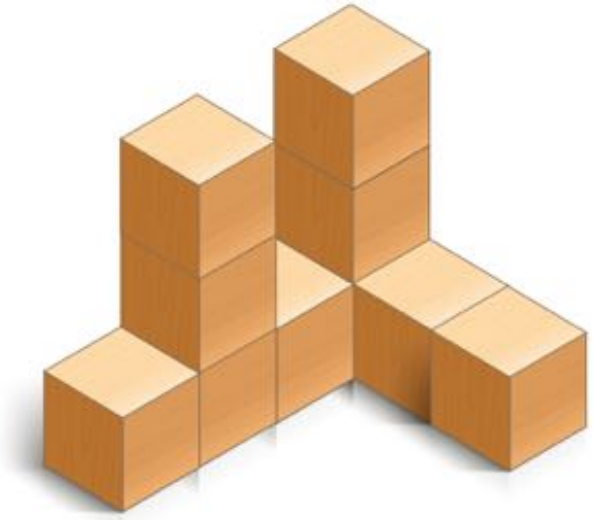

Combien y a-t-il de cubes dans cet assemblage ?

5

Géométrie dans l'espace

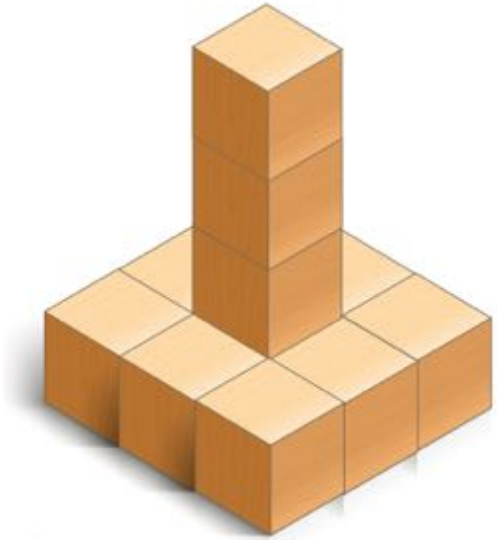

Combien y a-t-il de cubes dans cet assemblage ?

6

téléchargé gratuitement sur
melimelune.com

Géométrie dans l'espace

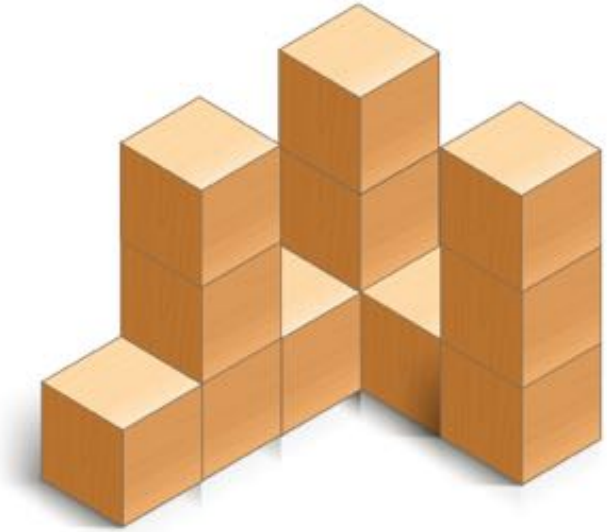

Combien y a-t-il de cubes dans cet assemblage ?

7

Géométrie dans l'espace

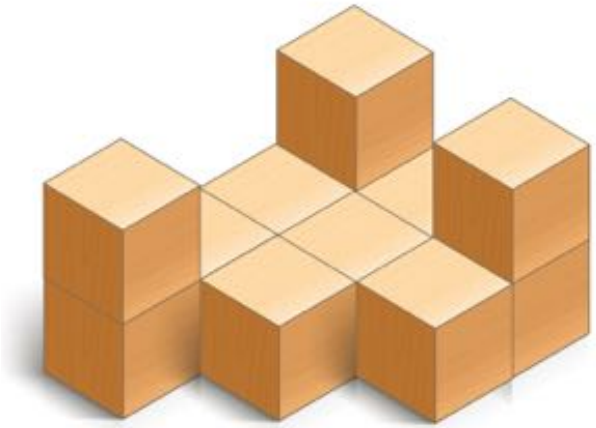

Combien y a-t-il de cubes dans cet assemblage ?

8

téléchargé gratuitement sur
melimelune.com

Géométrie dans l'espace

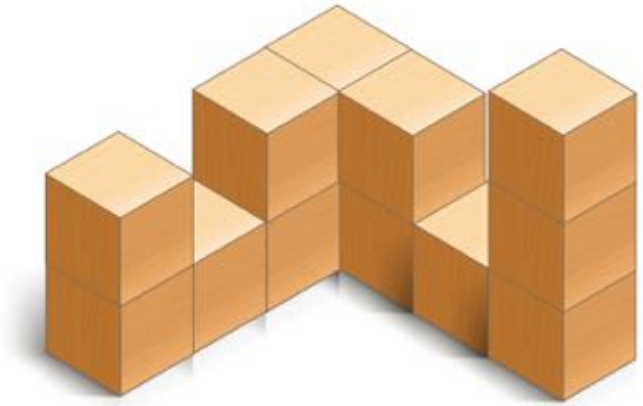

Combien y a-t-il de cubes dans cet assemblage ?

9

Géométrie dans l'espace

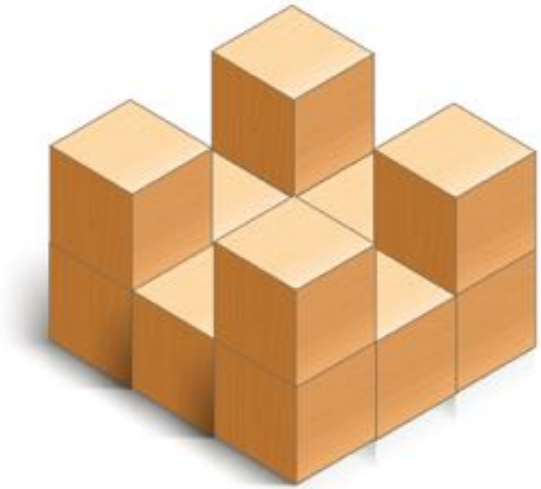

Combien y a-t-il de cubes dans cet assemblage ?

10

téléchargé gratuitement sur
melimelune.com

Géométrie dans l'espace

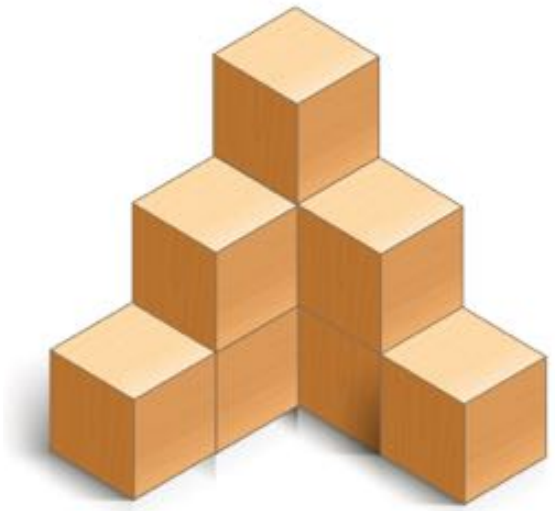

Combien y a-t-il de cubes dans cet assemblage ?

11

Géométrie dans l'espace

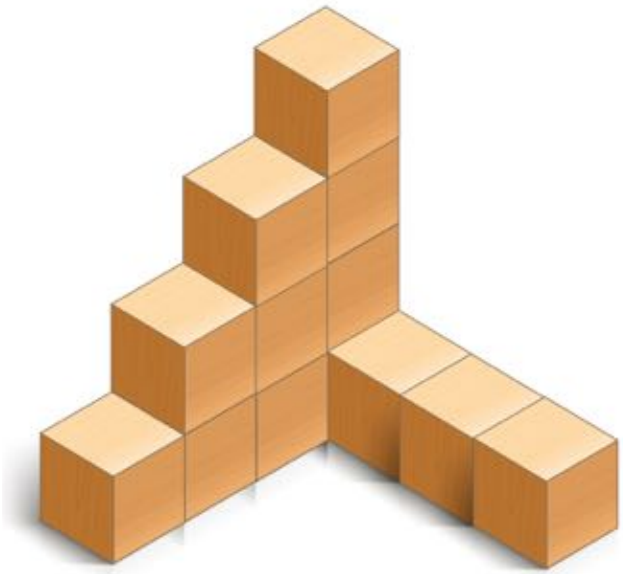

Combien y a-t-il de cubes dans cet assemblage ?

12

téléchargé gratuitement sur
melimelune.com

Géométrie dans l'espace

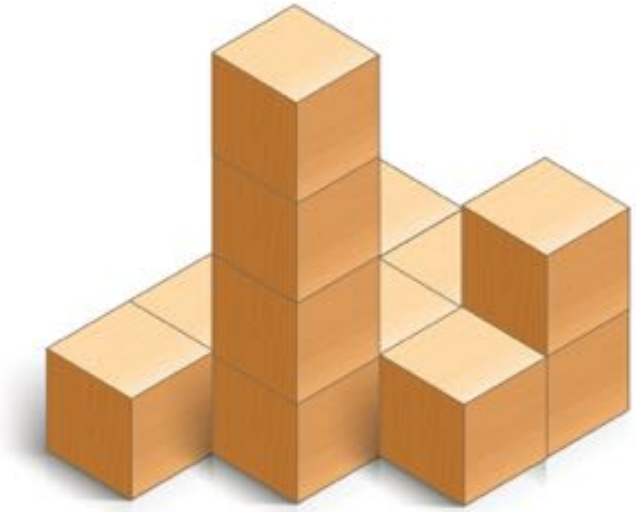

Combien y a-t-il de cubes dans cet assemblage ?

13

Géométrie dans l'espace

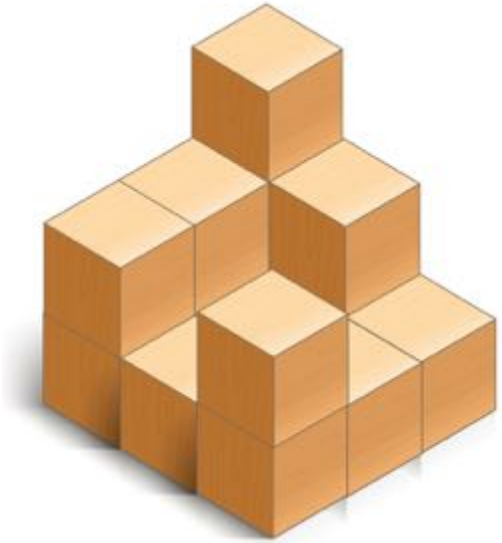

Combien y a-t-il de cubes dans cet assemblage ?

14

téléchargé gratuitement sur
melimelune.com

Géométrie dans l'espace

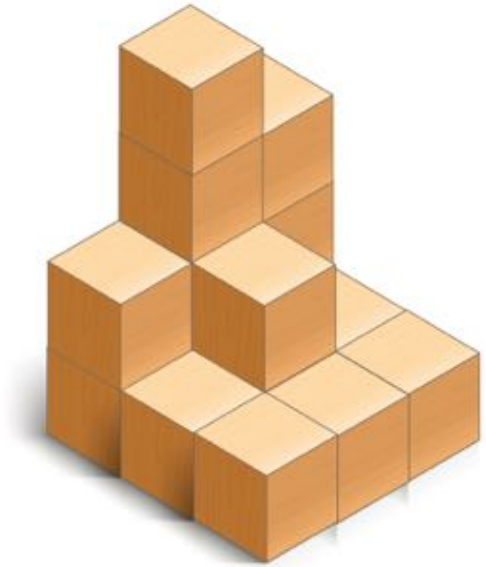

Combien y a-t-il de cubes dans cet assemblage ?

15

Géométrie dans l'espace

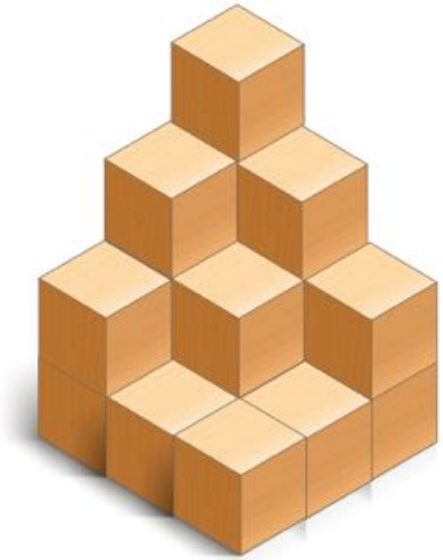

Combien y a-t-il de cubes dans cet assemblage ?

16

téléchargé gratuitement sur
melimelune.com

Géométrie dans l'espace

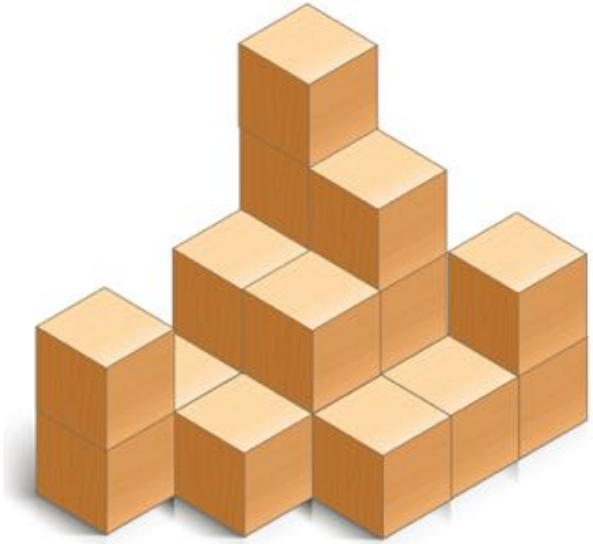

Combien y a-t-il de cubes dans cet assemblage ?

17

Géométrie dans l'espace

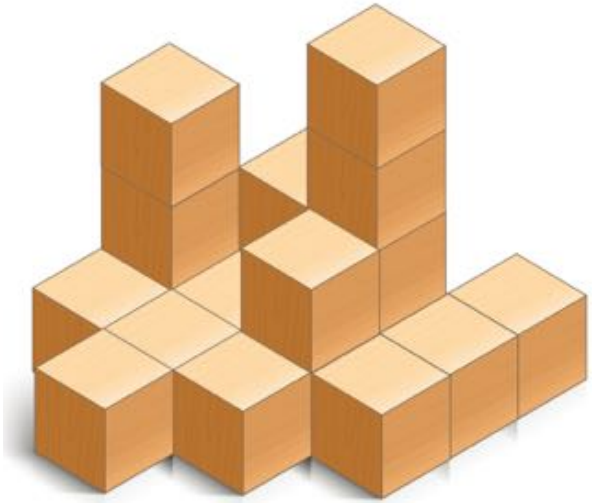

Combien y a-t-il de cubes dans cet assemblage ?

18

téléchargé gratuitement sur
melimelune.com

Géométrie dans l'espace

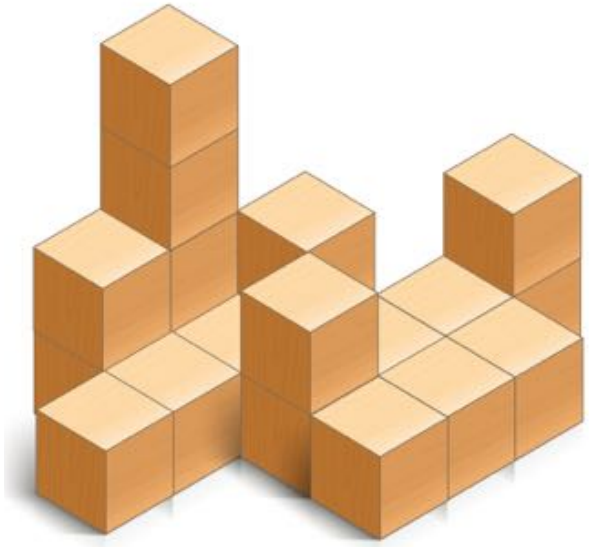

Combien y a-t-il de cubes dans cet assemblage ?

19

Géométrie dans l'espace

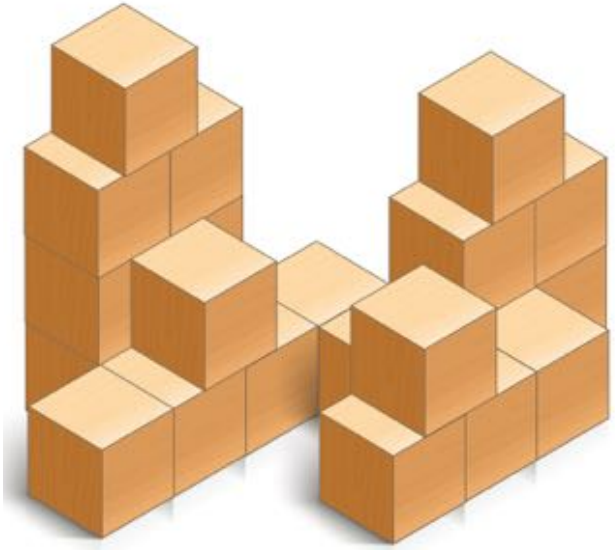

Combien y a-t-il de cubes dans cet assemblage ?

20

téléchargé gratuitement sur
melimelune.com